UFPR – Bacharelado em Ciência da Computação
CI210 – Projetos Digitais e Microprocessadores
2012-1

Primeira Prova

1) Projete um circuito que executa a divisão inteira de dois números positivos de 8 bits. Este circuito deve implementar a divisão por subtrações repetidas. Seu projeto deve conter o circuito de dados e a máquina de estados que controla o circuito de dados, além de uma descrição textual breve da operação do circuito, que é especificado abaixo. Cada uma das variáveis de 8 bits deve ser implementada como um registrador: *ddndo* e *dvsor* são carregados pelo sinal de entrada da interface externa *inicia*, e os valores finais do quociente e do resto são disponibilizados nos registradores *quoc* e *resto* quando o sinal *pronto* for ativado pela máquina de estados que controla o divisor. [15 pontos]

$$
\begin{aligned}
& inicia, pronto : \mathbb{B} \\
& ddndo, dvsor : \mathbb{B}_8 \\
& quoc, resto : \mathbb{B}_8 \\
& div8 : \beta \times (\beta_8 \times \beta_8) \mapsto (\beta_8 \times \beta_8) \times \beta \\
& div8(inicia, ddndo, dvsor, quoc, resto, pronto) \ \equiv \\
& \qquad inicia \wedge [\, pronto \Rightarrow (ddndo = (dvsor \cdot quoc) + resto) \,]
\end{aligned}
\tag{1}
$$

2) Traduza para *assembly* do MIPS o trecho de programa abaixo: [15 pontos]
Para facilitar a correção indique os registradores como `ri`, `rd`, *etc.*

```
int main(...) {
   ...
   s = reverte(fte, dst, N);
   ...
}
int reverte(char *f, char *d, int n) {
   int i;
   d = (char *)( (int)d+n );
   for (i=0; (i < n) & (*f != '\0') ; i++)
      *d-- = *f++;
   return i;
}
```

Espaço em branco proposital.

Segunda Prova

0)

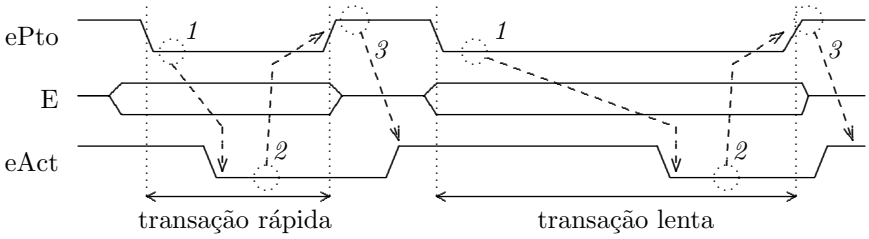

O diagrama de tempos abaixo mostra o comportamento dos sinais da interface assíncrona entre um computador e um periférico, numa transação rápida e numa lenta. Os sinais ePto e E são emitidos pelo mestre, e eAct é emitido pelo escravo. Projete as máquinas de estado do circuito que inicia uma transação (mestre) e do circuito que aceita uma transação iniciada pelo mestre (escravo). Mostre como implementar a máquina de estados do escravo, com *flip-flops* do tipo D. [10 pontos]

1)

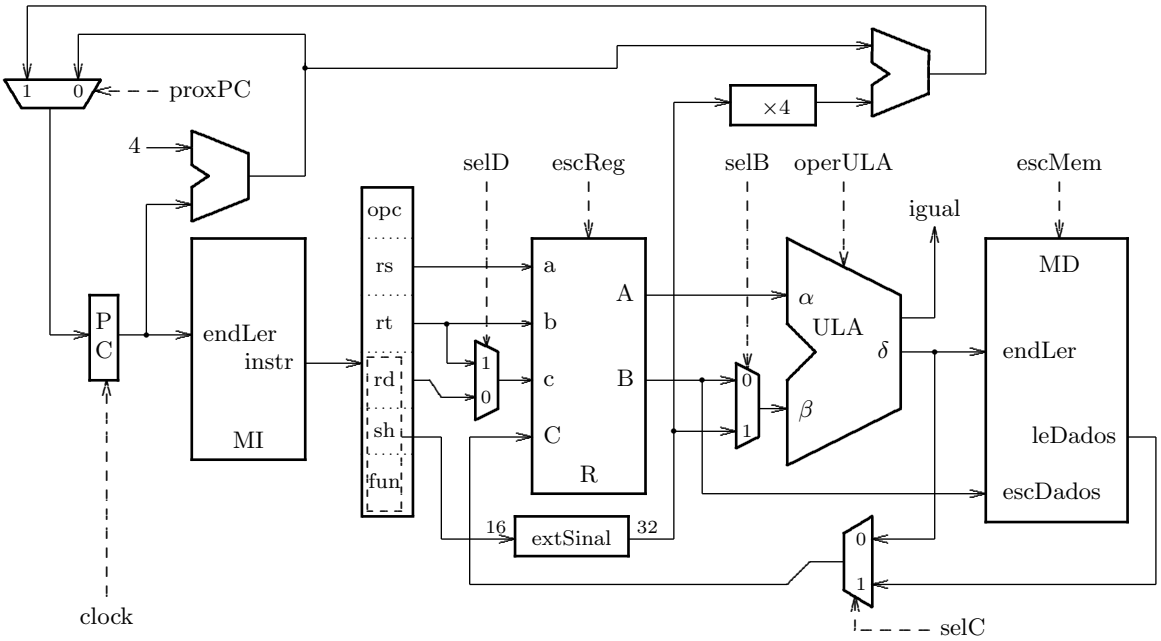

Mostre como implementar a instrução JUMP THROUGH MEMORY definida abaixo. Sua resposta deve conter: (i) uma tabela de sinais de controle indicando os sinais ativos durante a execução desta instrução; e (ii) um diagrama de tempos completo da execução desta instrução. [10 pontos]

`jtm desl(rs) # PC←M[ desl + rs ]` (formato I)

2) Traduza para *assembly* do MIPS o trecho de programa ao lado. Seu código *assembly* deve empregar as convenções de programação do MIPS. [10 pontos]

```
int log2(int n) {
   if (n < 2) then
      return 0;
   else
      return (1 + log2(n/2));
}
```

Espaço em branco proposital.

Prova Substitutiva

0) Projete um circuito deslocador com 8 bits na entrada ($e_i, i \in \{0..7\}$) e que permite deslocamentos de uma posição para a esquerda e para a direita — atenção com os bits de saída s_0 e s_7. (i) Sua resposta deve conter o circuito que efetua os deslocamentos do bit s_i, bem como a composição de 8 destes circuitos para implementar o deslocador de 8 bits. (ii) Estenda o circuito de forma a manter o sinal de números representados em complemento de dois nos deslocamentos. [10 pontos]

1) Traduza para *assembly* do MIPS o trecho de código C. [10 pontos]

Para facilitar a correção indique os registradores como `ra`, `rb`, *etc.*

```
int a,b,i;
int x[NNN], y[MMM], z[KKK];
a = x[10] + x[ y[3] ] + x[ y[ z[5] ] ];
i = a/4;
b = x[i] + x[ y[2*i] ];
```

2) Mostre como implementar a instrução LOAD WITH POST-INCREMENT definida abaixo. Sua resposta deve conter: (i) uma tabela de sinais de controle indicando os sinais ativos durante a execução desta instrução; e (ii) um diagrama de tempos completo da execução desta instrução. No comentário a vírgula significa "execução simultânea". [10 pontos]

`lwpi rt,desl(rs)` `# rt ← M[ rs+ext(desl) ] , rs ← rs+ext(desl)` (formato I)

Espaço em branco proposital.

Exame Final

1)

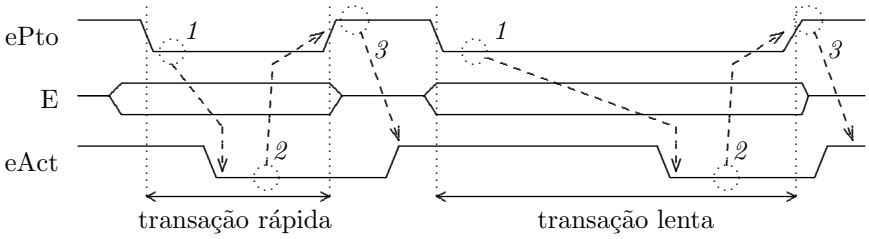

O diagrama de tempos abaixo mostra o comportamento dos sinais da interface assíncrona entre um computador e um periférico, numa transação rápida e numa transação lenta. Os sinais ePto e E são emitidos pelo mestre, e eAct é emitido pelo escravo. Projete as máquinas de estado do circuito que inicia uma transação (mestre) e do circuito que aceita uma transação iniciada pelo mestre (escravo). Mostre como implementar a máquina de estados do mestre, com *flip-flops* do tipo D. [30 pontos]

2) Mostre como implementar a instrução BRANCH-AND-LINK definida abaixo. Sua resposta deve conter: (i) uma lista dos valores dos sinais de controle; (ii) um diagrama de tempos completo da execução desta instrução; (iii) explique por que o endereço de retorno é em PC+8? [30 pontos]

`bal desl  # $31←PC+8 , PC←(PC+4)+(ext(desl)≪2)` (formato I)

3) Traduza para *assembly* do MIPS o trecho de programa ao lado. Seu código *assembly* deve empregar as convenções de programação do MIPS. *Para facilitar a correção indique os registradores como* `re`, `rn`, *etc.* [40 pontos]

```
...
x = power(y,z);
...
int power(int n,int exp) {
   if (exp > 1) return (n * power(n,exp-1));
   else         return (n);
}
```